Calculer la densité de la population

A. La représentation de la densité

Chacun des 3 carrés a une superficie de 1 km2. Quelle est la densité de population dans chaque carré ?

A

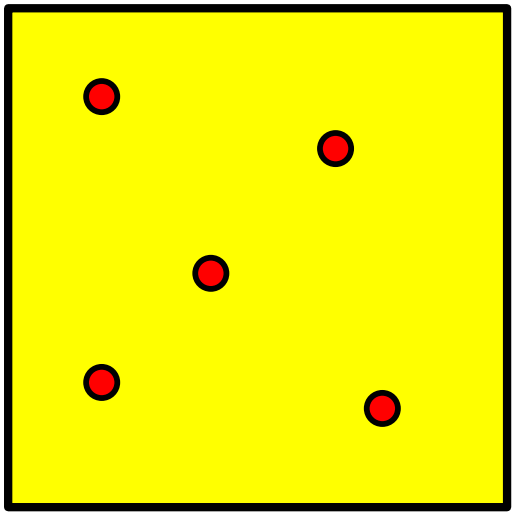

B

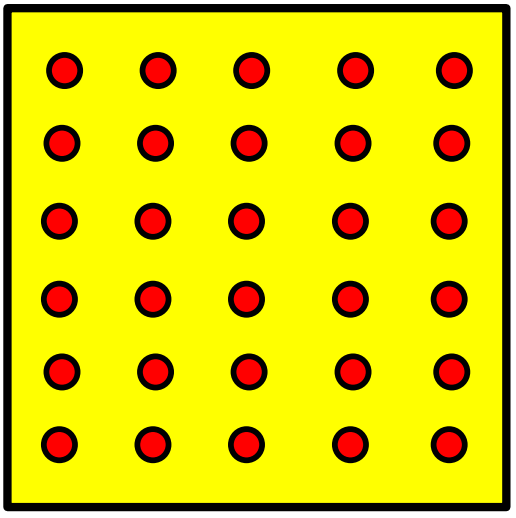

C

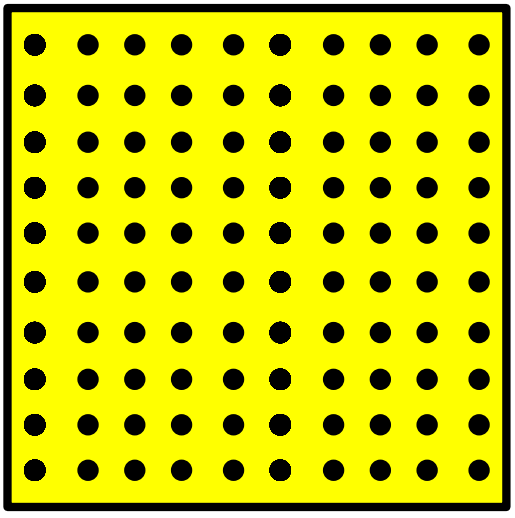

B. Le calcul de la densité

La densité permet de mesurer la concentration des hommes dans un endroit.

Pour calculer la densité, il faut 3 opérations.

- définir la superficie de l'endroit dont on cherche la densité (une ville, un département, une région, un pays ou même un continent)
- compter le nombre d'habitants sur cette superficie.
- diviser le nombre d'habitants par la superficie : on obtient alors le nombre d'habitants par kilomètre carré (km2)